台中市后里區
七星國小
身心障礙類數理組-
特殊教育自編教材

康軒版四下第四單元名稱:四邊形

活動名稱	學習單
垂直	4-1-1 ~ 4-1-5
平行	4-2-1 ~ 4-2-5
認識四邊形	4-3-1 ~ 4-3-6

教材設計者:

塗惠雅　老師

張文修　老師

七星國小資源班數學科作業單　　垂直與平行 4-1-1

姓名：

兩線互相垂直的打∨： 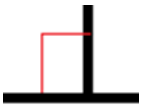

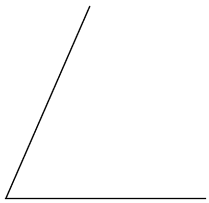 ( )	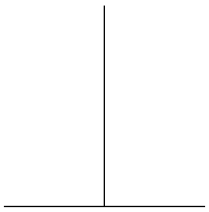 ( )	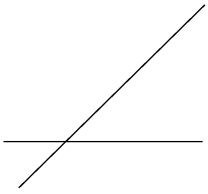 ( )
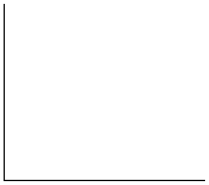 ( )	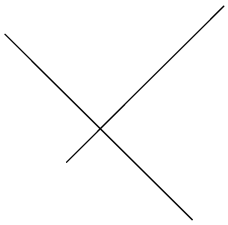 ( )	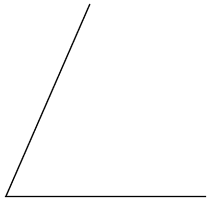 ( )
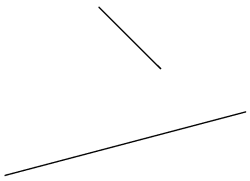 ( )	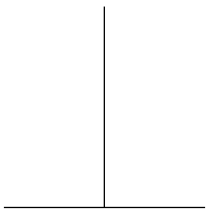 ( )	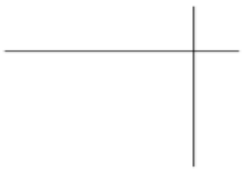 ( )

參考垂直圖案

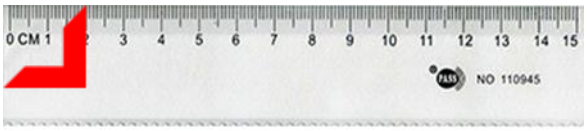	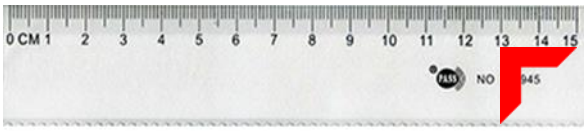
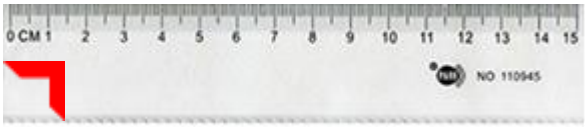	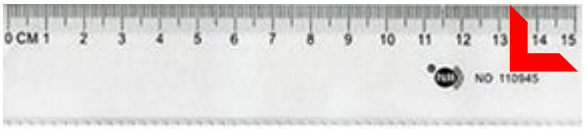

七星國小資源班數學科作業單　　垂直與平行 4-1-2

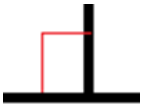

姓名：

請依造下列圖形找出垂直的地方並畫下來唷！

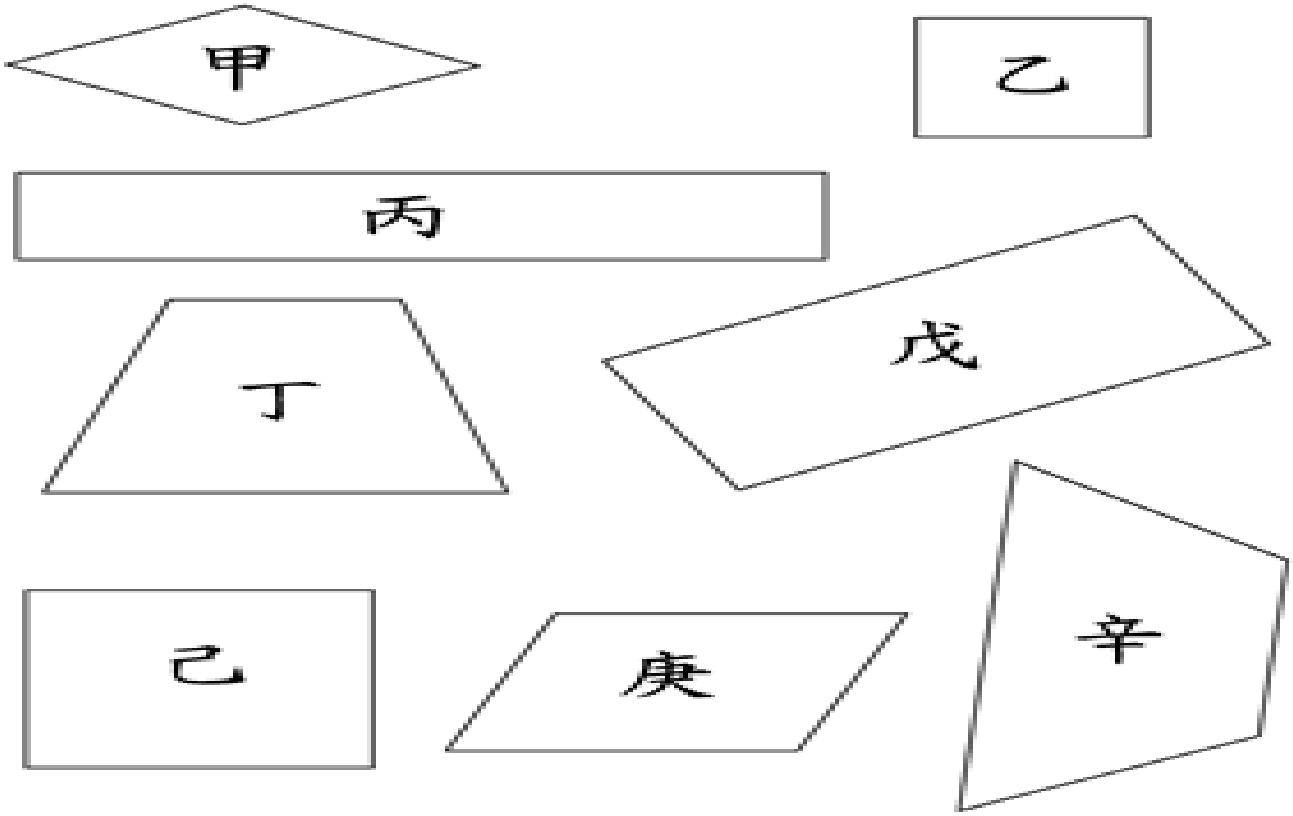

參考垂直圖案

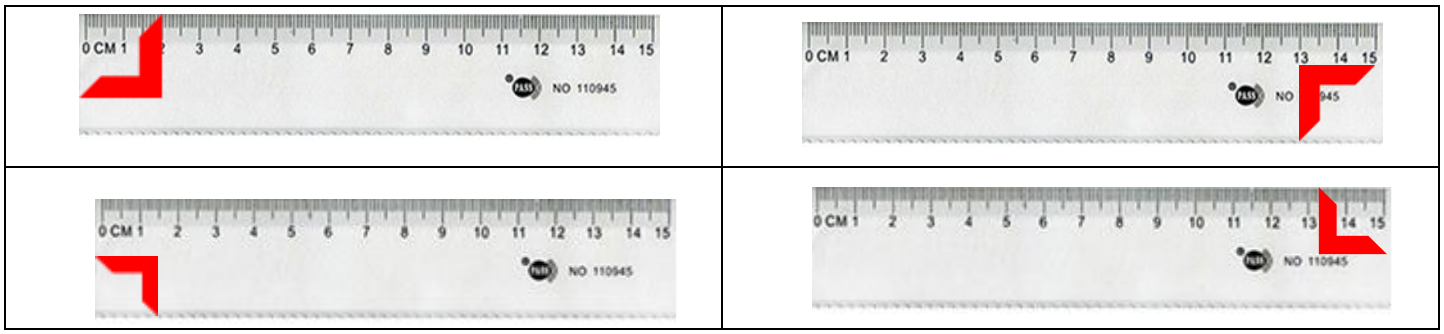

七星國小資源班數學科作業單　垂直與平行　4-1-3

姓名：＿＿＿＿＿＿＿＿

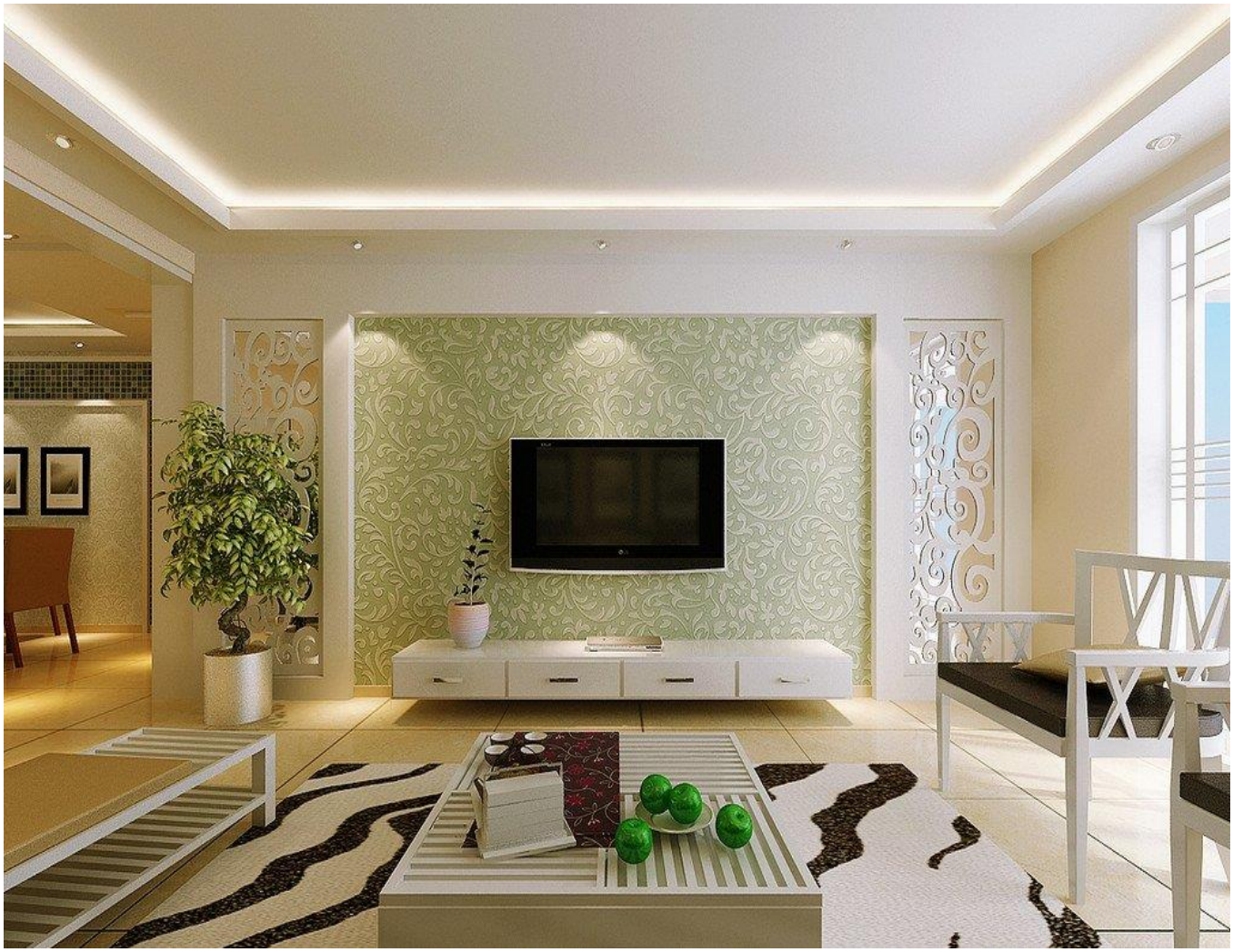

請幫忙老師的客廳找出垂直，並畫出來！

參考垂直圖案

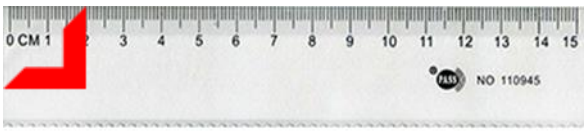	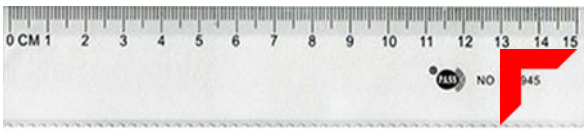
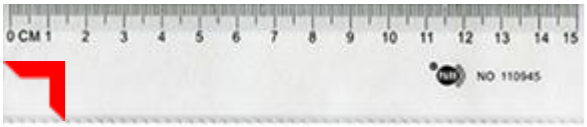	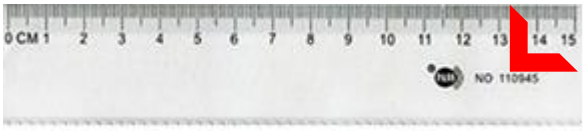

七星國小資源班數學科作業單　垂直與平行　4-1-4

姓名：＿＿＿＿＿＿＿＿

請幫忙找出老師家廁所有垂直的地方並畫下來唷！

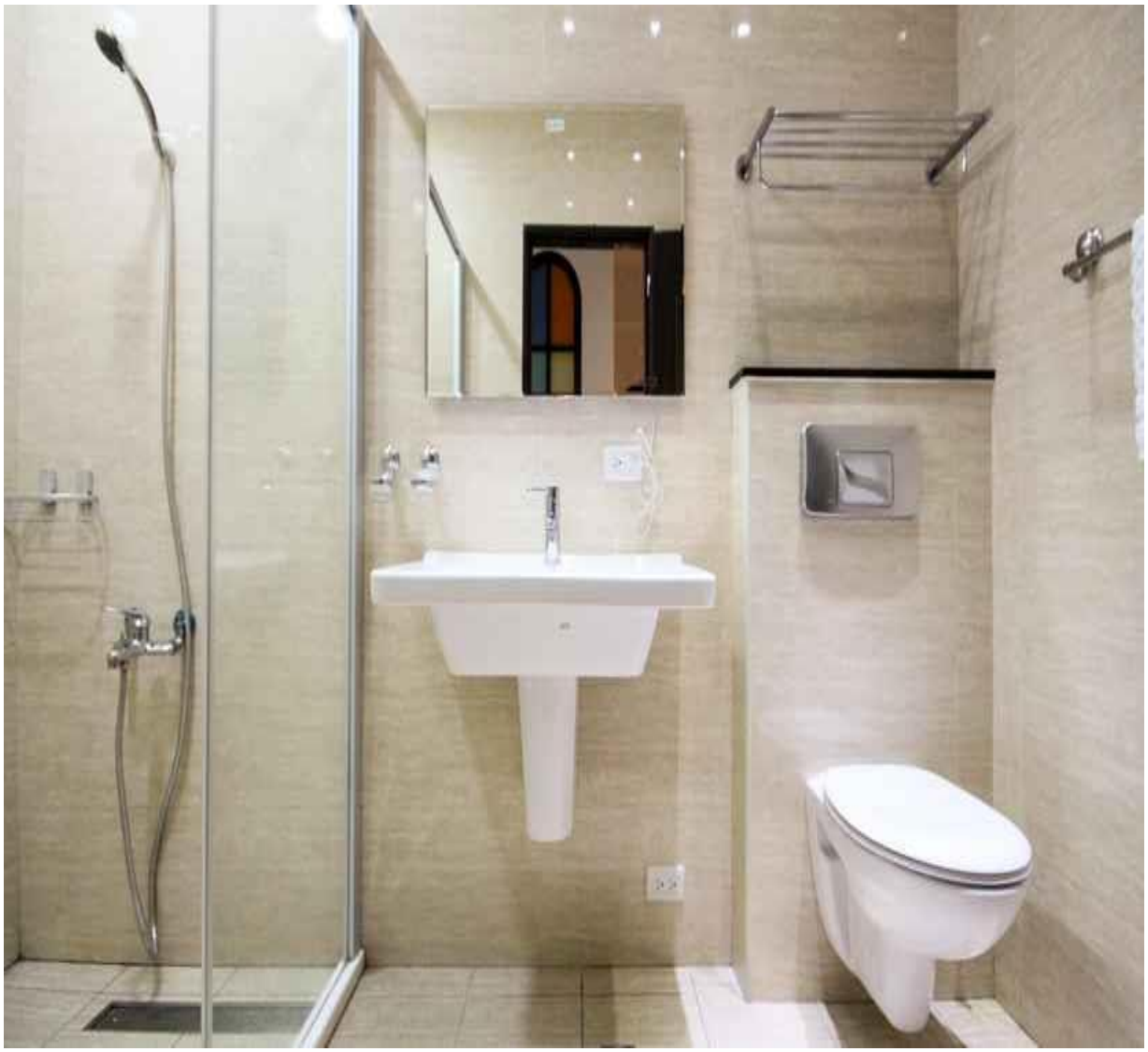

參考垂直圖案

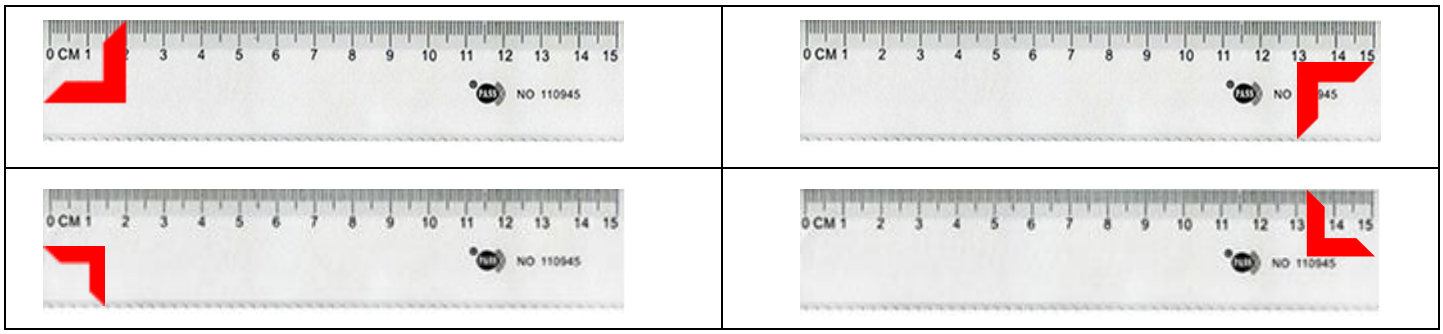

七星國小資源班數學科作業單　垂直與平行　4-1-5

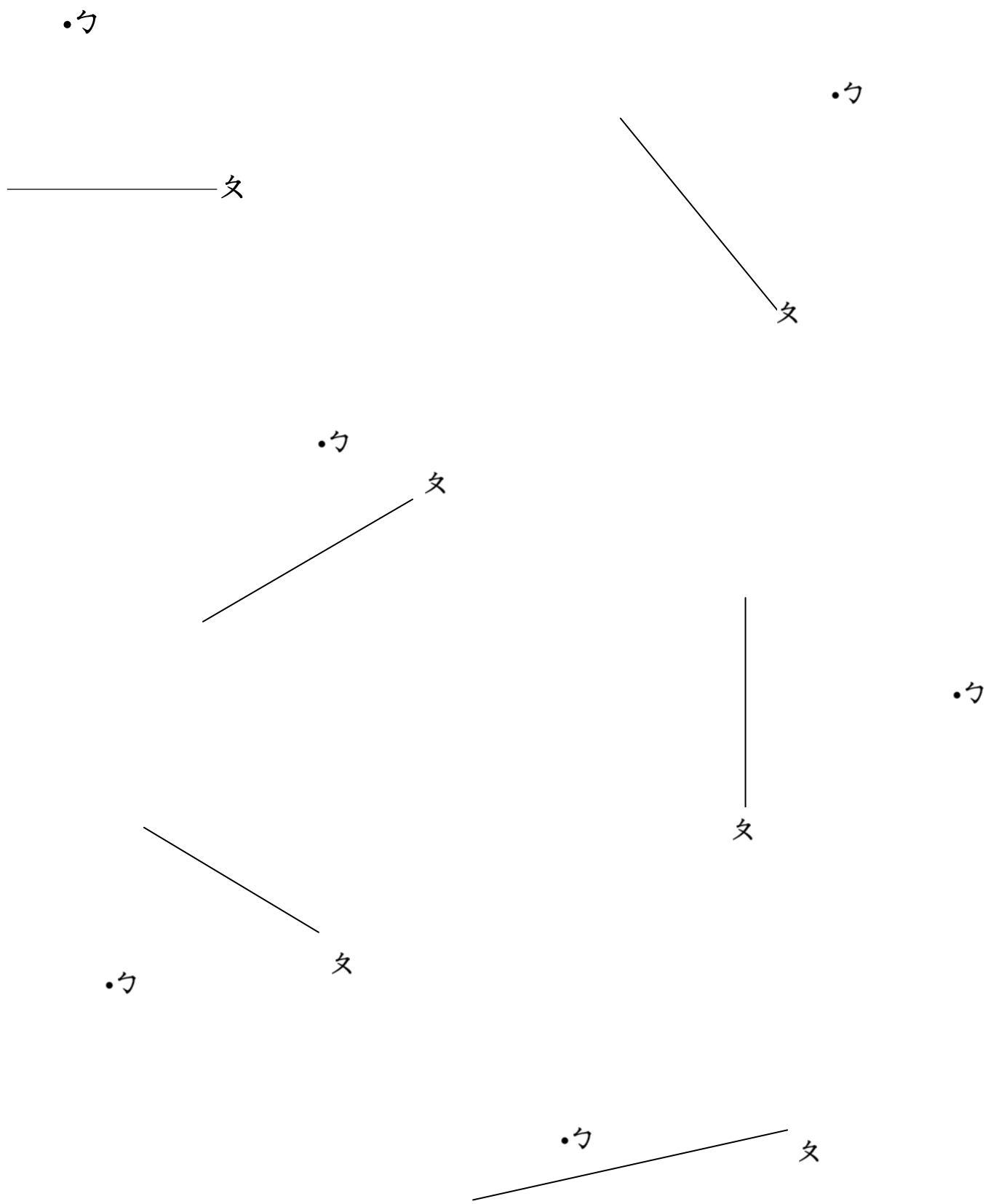

◎通過ㄅ點畫出與ㄆ線垂直的線。

七星國小資源班數學科作業單　垂直與平行　4-2-1

姓名：_____

這請畫出以下圖形的平行線？

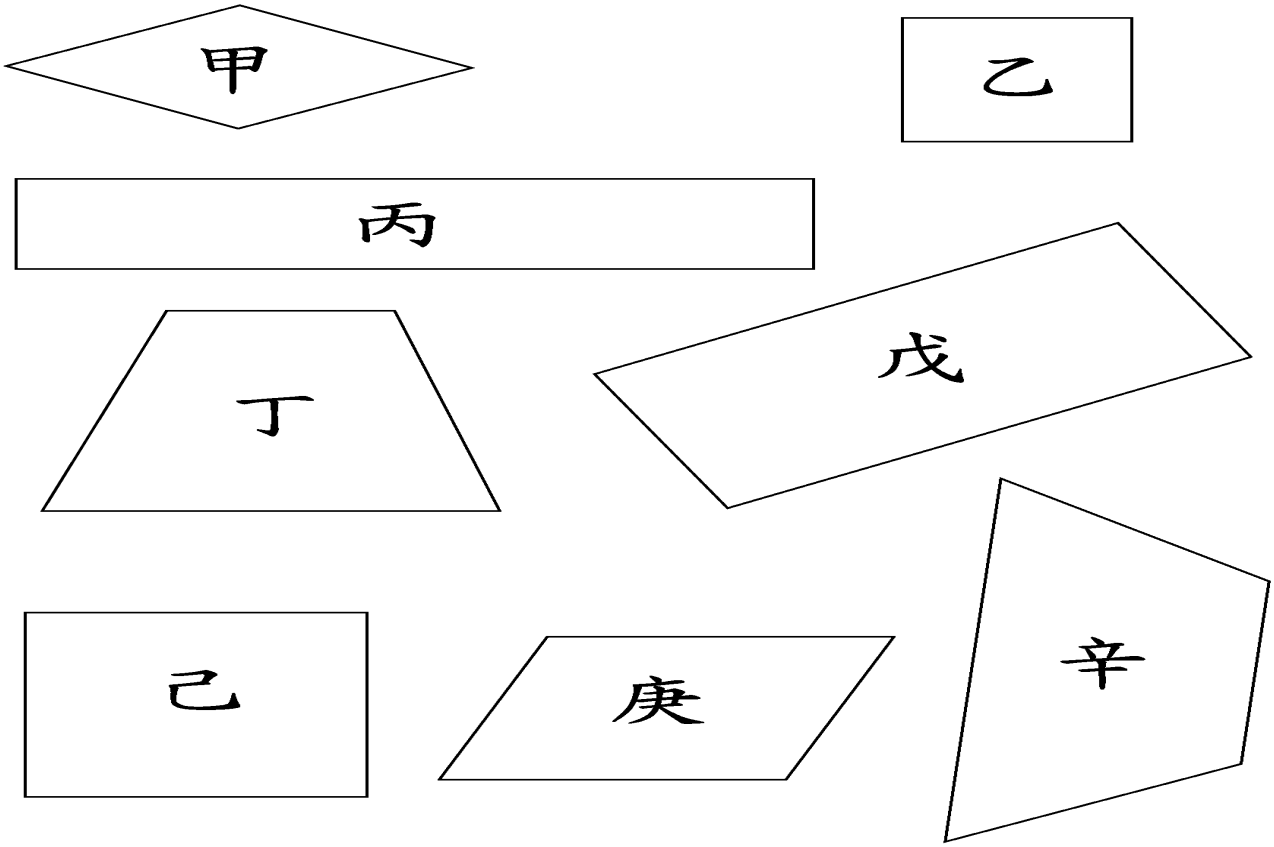

參考平行圖案

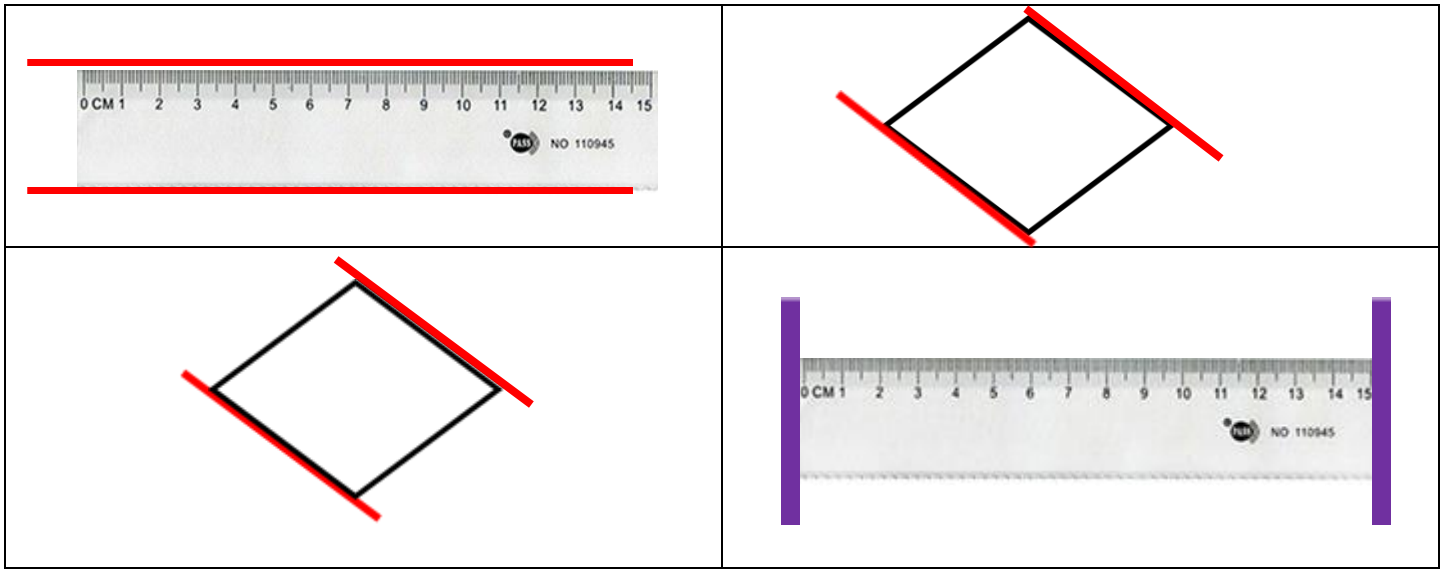

七星國小資源班數學科作業單　　垂直與平行　　4-2-2

◎通過 A 點畫出與 B 線平行的線。

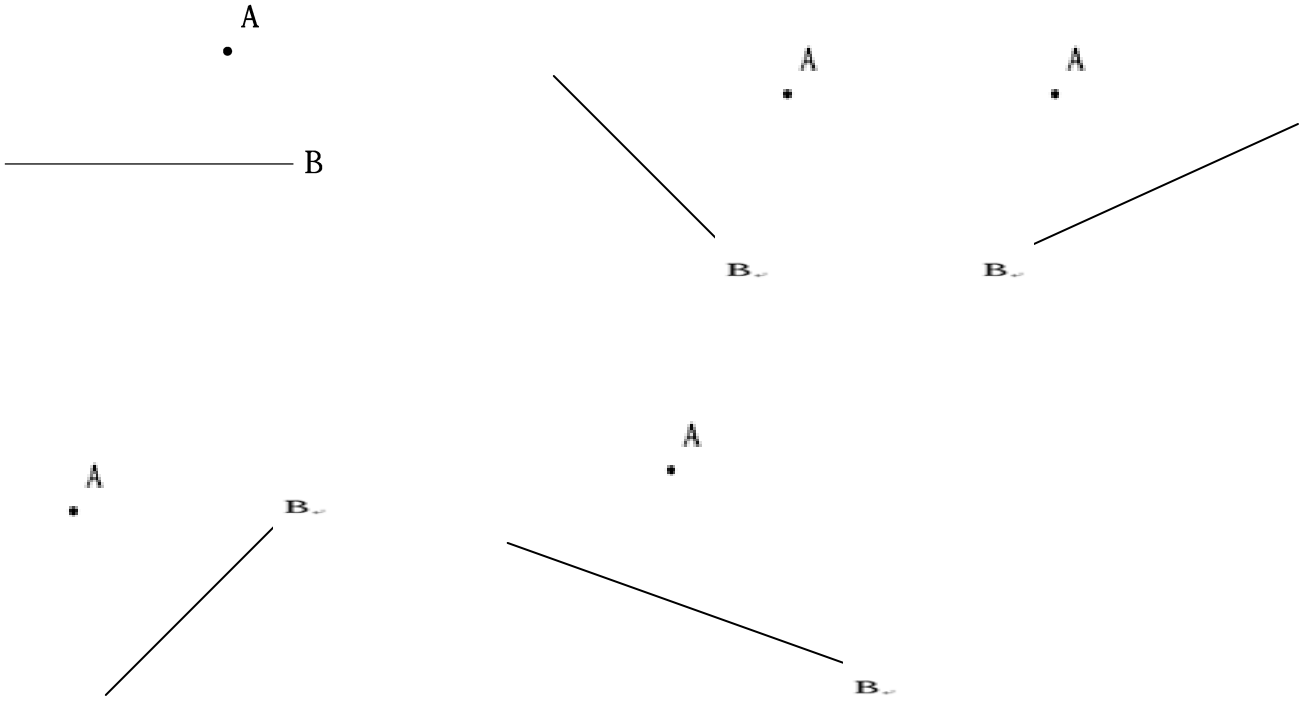

◎畫出 A、B 兩條平行直線間的距離

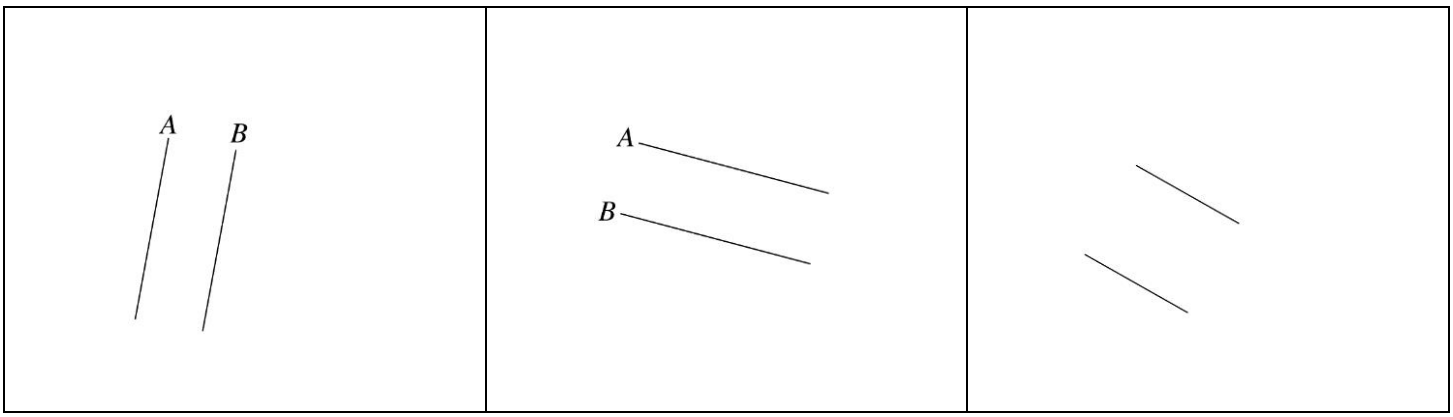

◎填填看：

1.

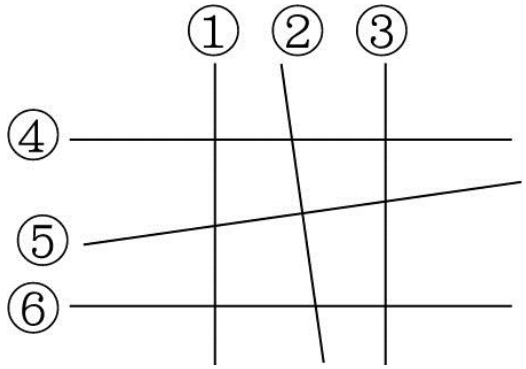

圖中六條直線中，哪一條直線與編號①互相平行？(　　)

七星國小資源班數學科作業單　垂直與平行　4-2-3

姓名：＿＿＿＿＿＿＿＿

請幫忙老師的餐廳畫出平行線吧

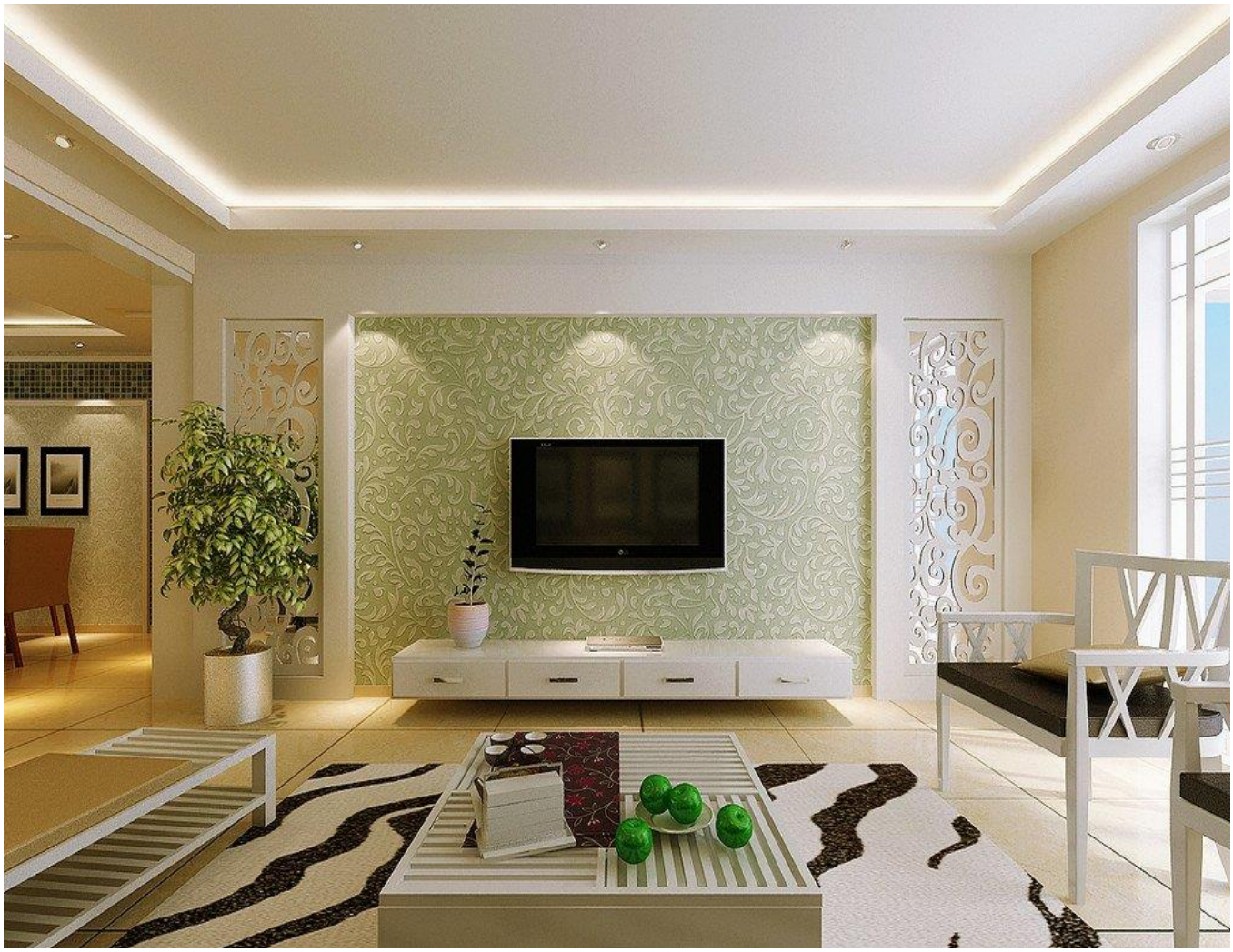

參考平行圖案

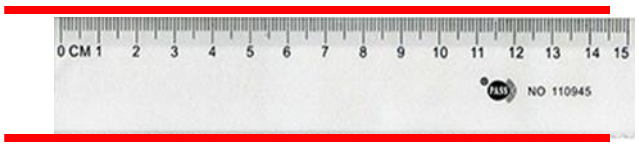

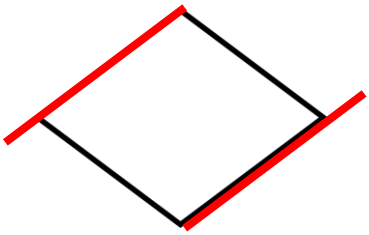

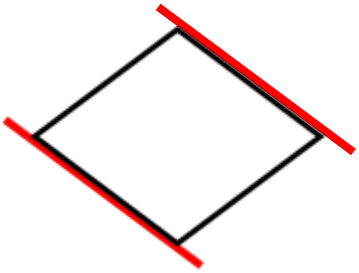

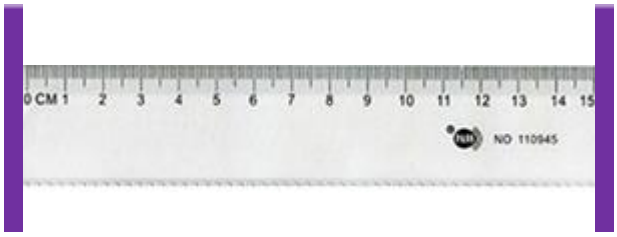

七星國小資源班數學科作業單　垂直與平行　4-2-4

姓名：＿＿＿＿＿＿＿＿

請幫忙找出老師家廁所有平行的地方並畫下來唷！

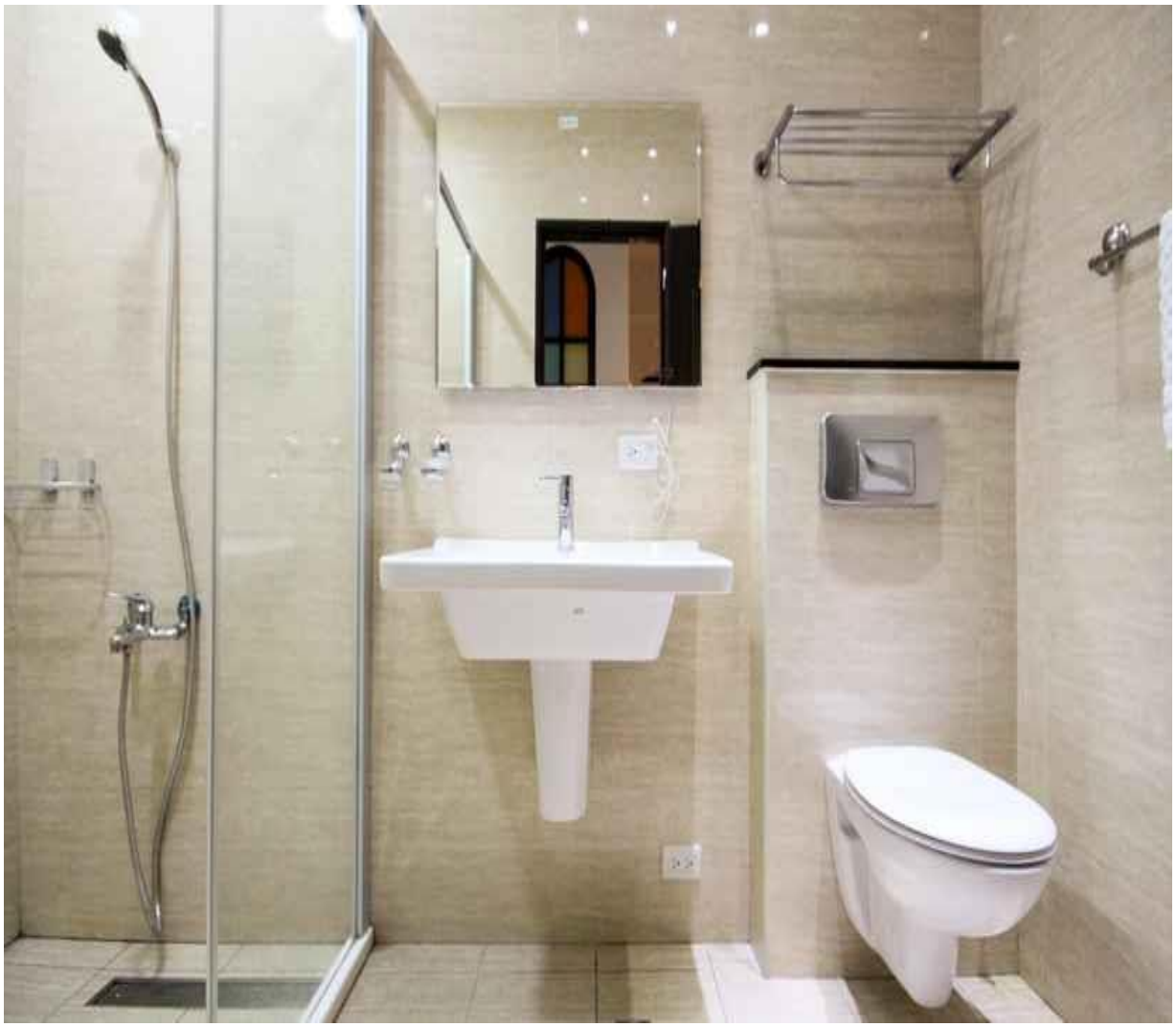

參考平行圖案

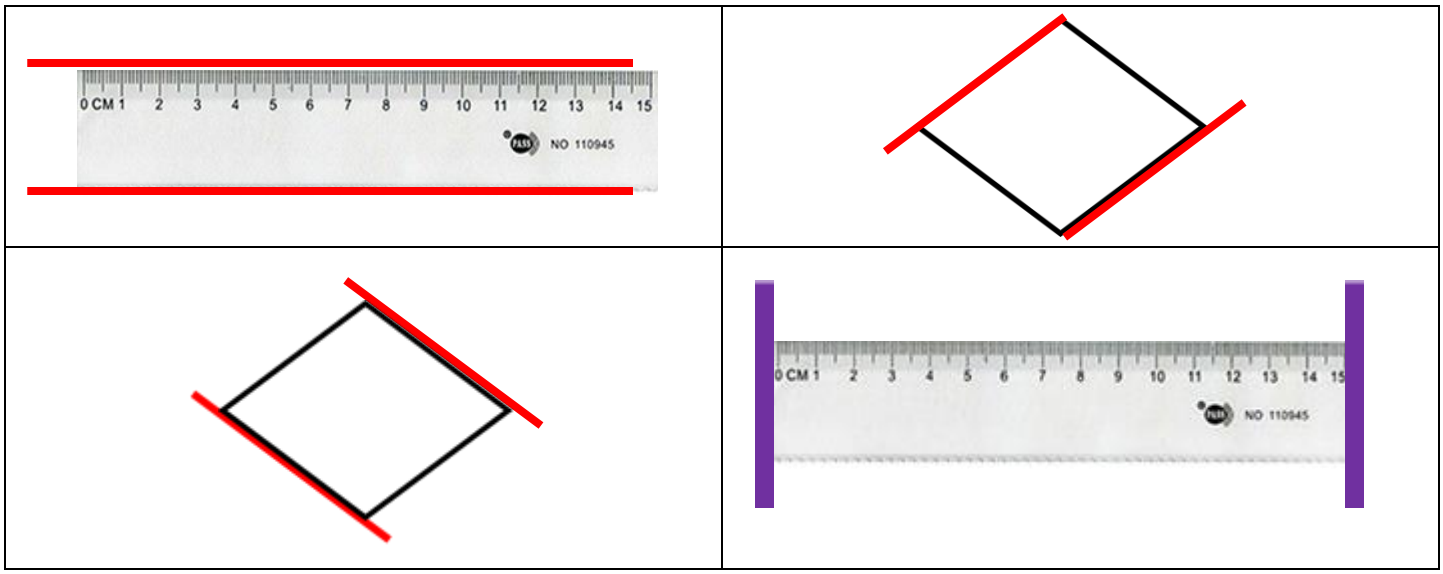

七星國小資源班數學科作業單　認識四邊形　4-3-1

姓名：＿＿＿＿＿＿＿＿

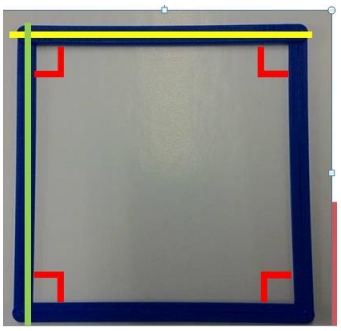

正方形定義

（1）4 條邊都一樣長，

（2）4 個角都是直角，

（3）對邊都平行。

正方形定義:

（1）＿＿＿＿都一樣長，

（2）＿＿＿＿都是直角，

（3）＿＿＿＿ 都＿＿＿＿。

正方形

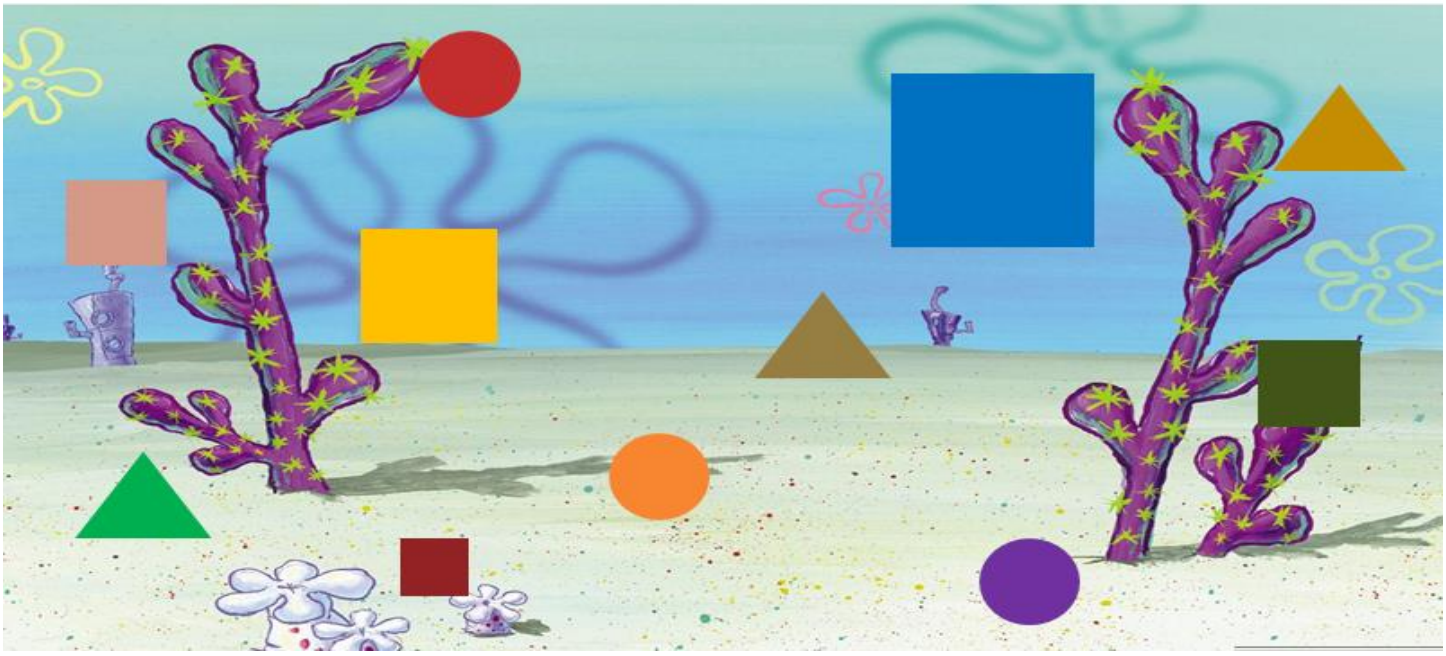

請圈出正方形！

敵人來的，救救正方形吧！

七星國小資源班數學科作業單　　認識四邊形　　4-3-2

姓名：＿＿＿＿＿＿＿＿

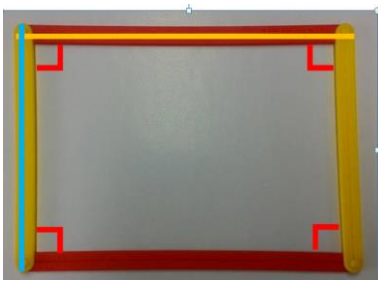

長方形定義：

（１）2 條邊(長)都一樣長

（２）2 條邊(寬)都一樣長

（３）4 個角都是直角，對邊都平行

⇩

長方形定義：

（１）＿＿＿＿＿＿都一樣長

（２）＿＿＿＿＿＿都一樣長

（３）4 個角都是＿＿＿＿，　＿＿＿＿都＿＿＿＿

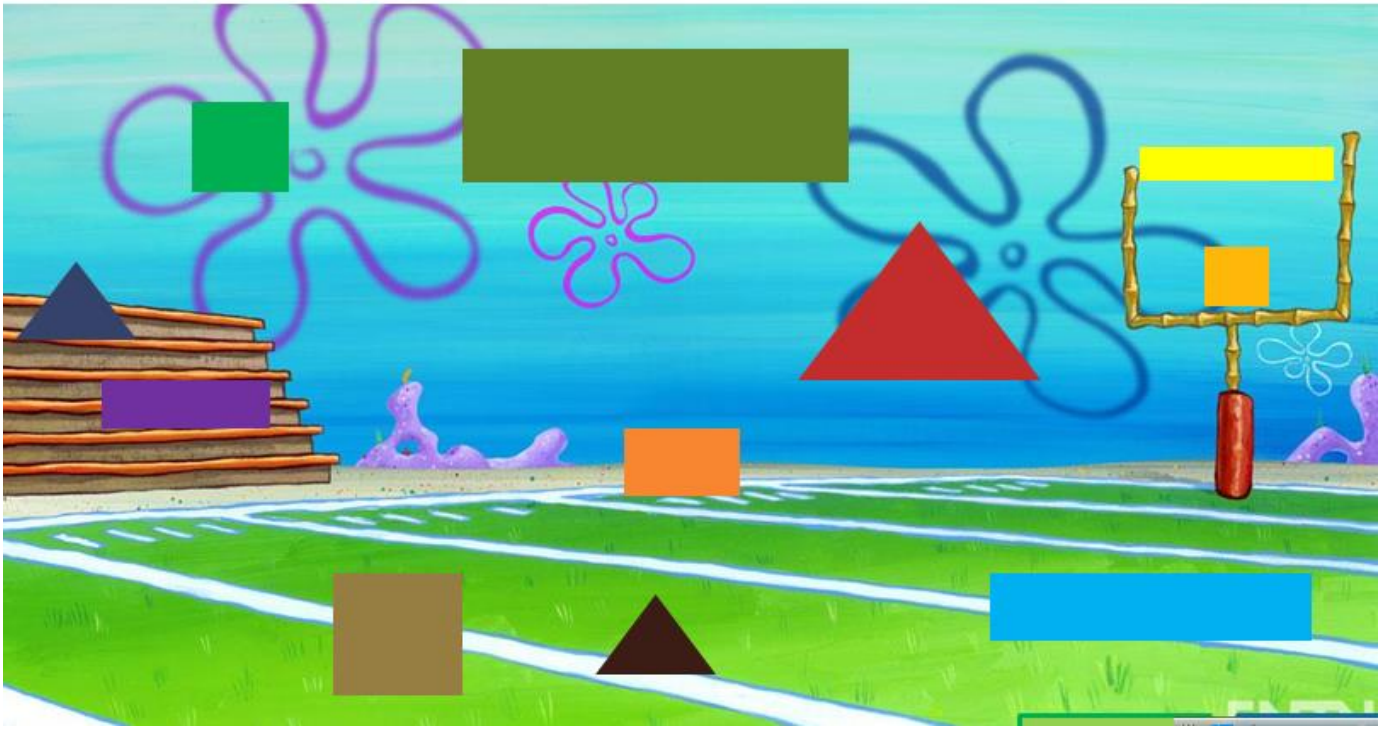

請圈出長方形！

敵人來的，救救長方形吧！

七星國小資源班數學科作業單　　認識四邊形　　4-3-3

姓名：＿＿＿＿＿＿＿＿

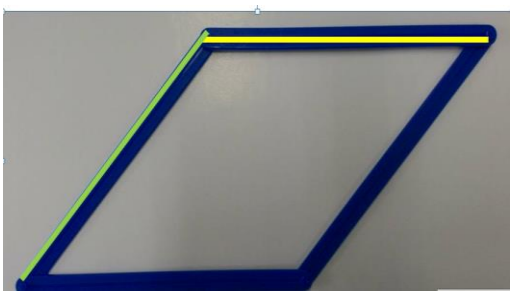

菱形定義：

4 條邊都一樣長，對邊都平行

⇩

菱形定義：

＿＿＿＿都一樣＿＿＿，＿＿＿＿都＿＿＿＿

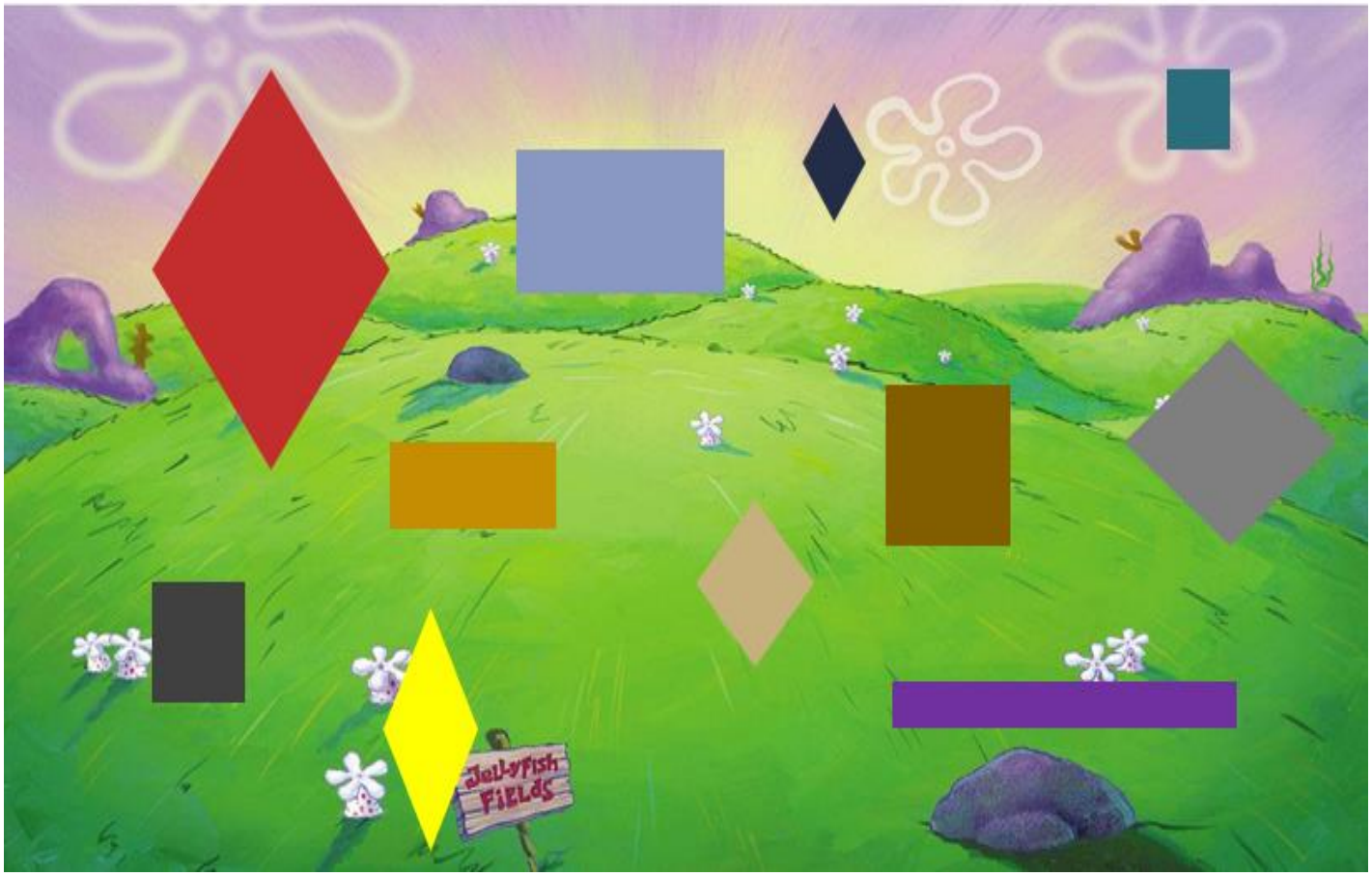

請圈出菱形！

敵人來的，救救菱形吧！

七星國小資源班數學科作業單　認識四邊形　4-3-4

姓名：＿＿＿＿＿＿＿＿

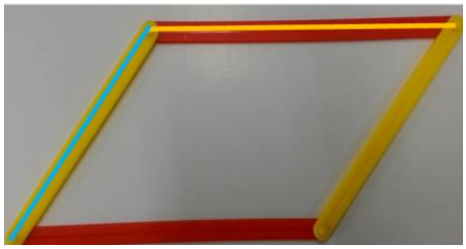

平行四邊形定義：

（１）2 條邊(長)都一樣長，

（２）2 條邊(寬)都一樣長，

（３）對邊都平行

平行四邊形定義：

（１）＿＿＿＿＿＿都一樣長，

（２）＿＿＿＿＿＿都一樣長，

（３）對邊都＿＿＿＿＿

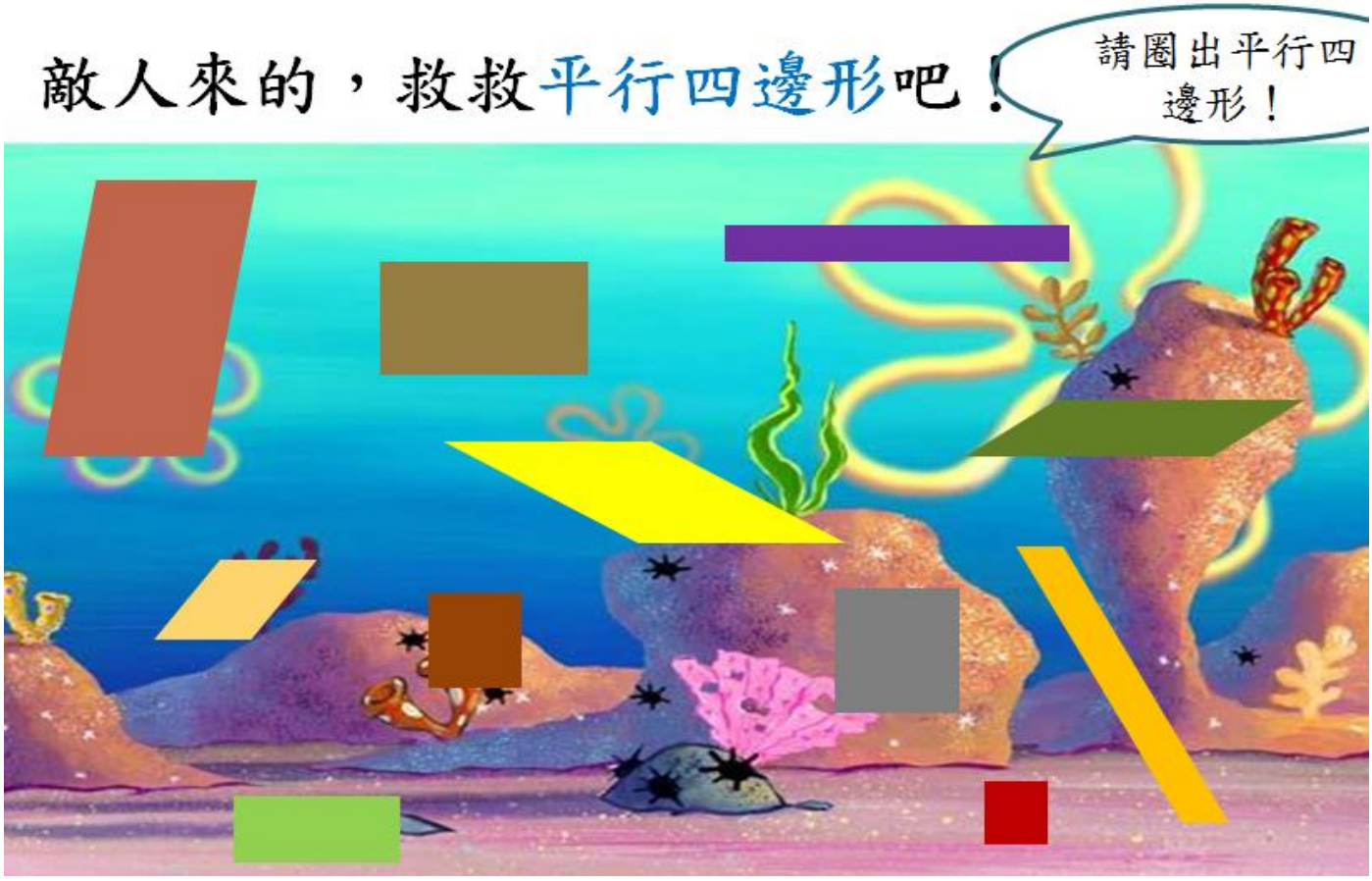

敵人來的，救救平行四邊形吧！

七星國小資源班數學科作業單　　認識四邊形　　4-3-5

姓名：　_____

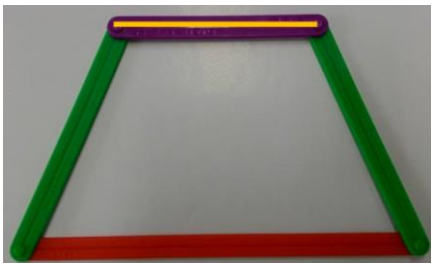

梯形定義：

2 條邊一長一短，對邊有平行，

2 條邊都一樣長，對邊沒有平行

梯形定義：

2 條邊_____，_____有平行，

2 條邊_____，對邊沒有_____

敵人來的，救救梯形吧！

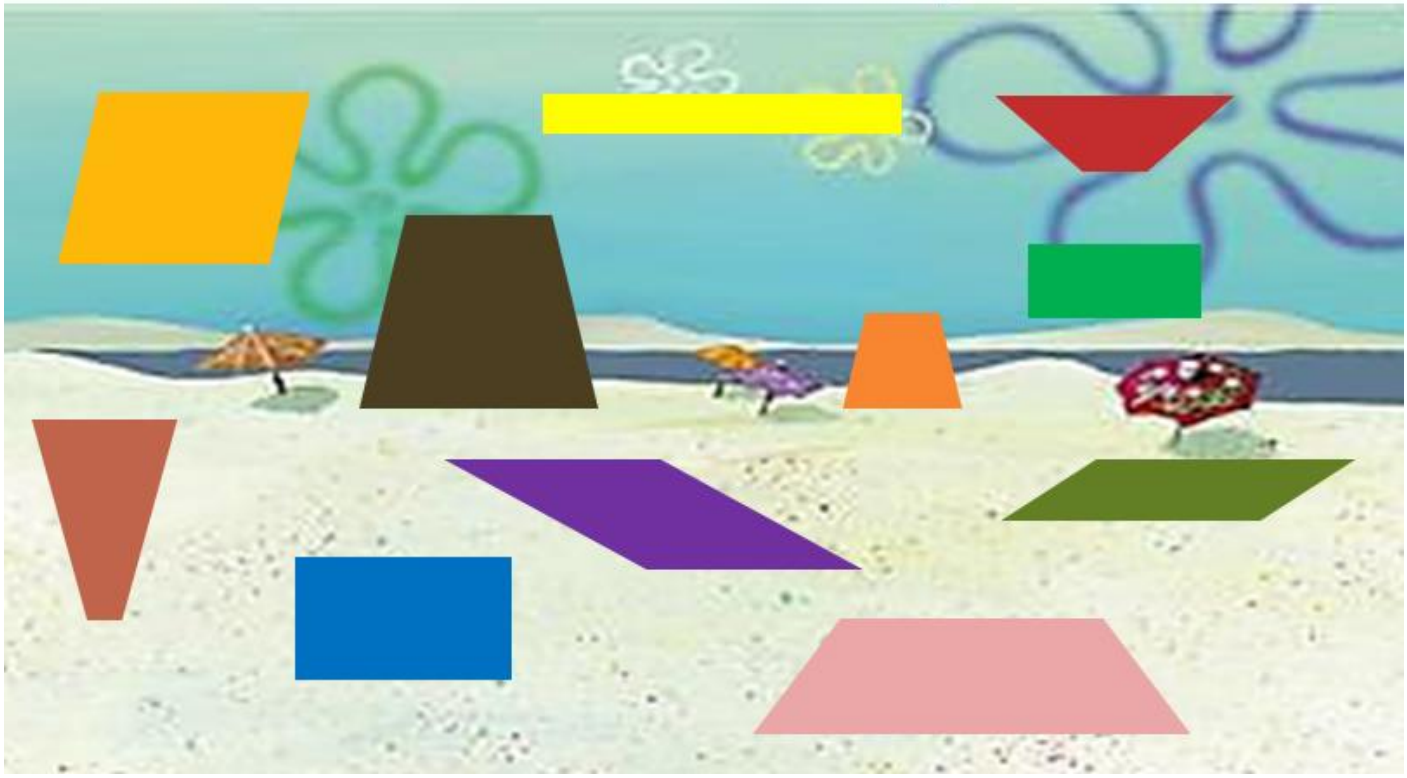

請圈出梯形！

七星國小資源班數學科作業單　認識四邊形　4-3-6

姓名：＿＿＿＿＿＿＿＿

1.

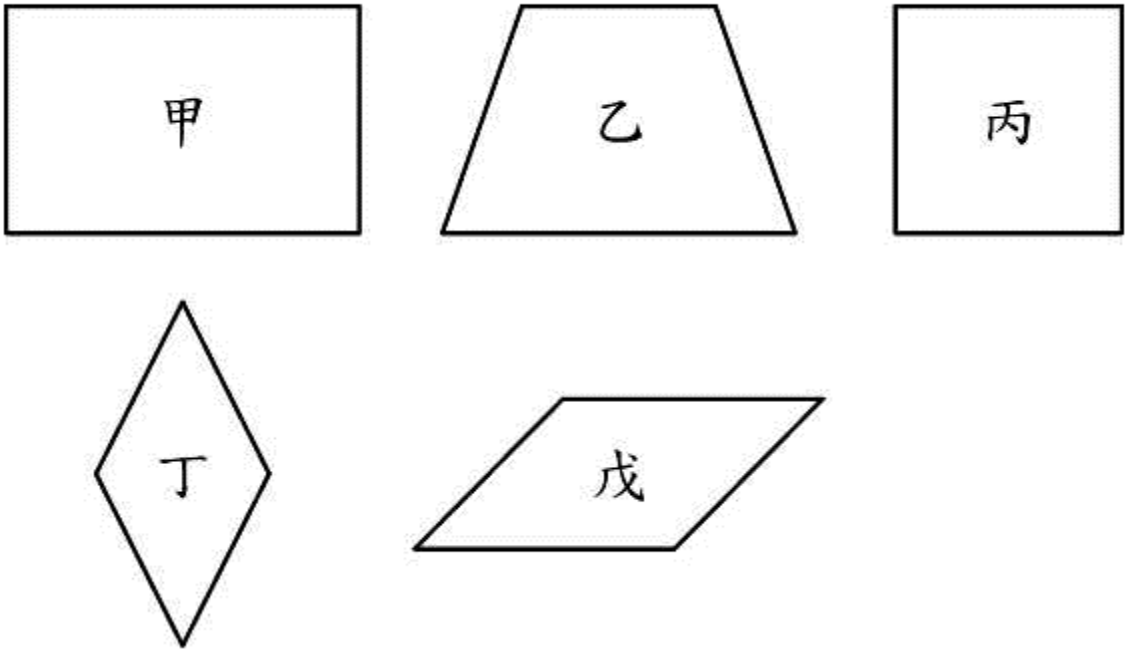

看圖用甲～戊的代號填填看。

(1)甲圖什麼形狀?

(2)乙圖什麼形狀?

(3)丙圖什麼形狀?

(4)丁圖什麼形狀?

(5)戊圖什麼形狀?

(6)4個角都是直角的四邊形有：(　　)、(　　)。

(7)4條邊都一樣長的四邊形有：(　　)、(　　)。

(8)兩雙對邊都互相平行的四邊形有：(　　)、(　　)、(　　)、(　　)。

(9)只有一雙對邊互相平行的四邊形有：(　　)。